تم تحميل هذا الملف من موقع المناهج العُمانية

موقع المناهج العمانية

www.alManahj.com/om

*للحصول على أوراق عمل لجميع الصفوف وجميع المواد اضغط هنا

https://almanahj.com/om

* للحصول على أوراق عمل لجميع مواد الصف الخامس اضغط هنا

https://almanahj.com/om/5

* للحصول على جميع أوراق الصف الخامس في مادة رياضيات ولجميع الفصول, اضغط هنا

https://almanahj.com/om/5math

* للحصول على أوراق عمل لجميع مواد الصف الخامس في مادة رياضيات الخاصة بـ الفصل الثاني اضغط هنا

https://almanahj.com/om/5math2

* لتحميل كتب جميع المواد في جميع الفصول للـ الصف الخامس اضغط هنا

https://almanahj.com/om/grade5

* لتحميل جميع ملفات المدرس عائشة النعيمية اضغط هنا

للتحدث إلى بوت على تلغرام: اضغط هنا

https://t.me/omcourse_bot

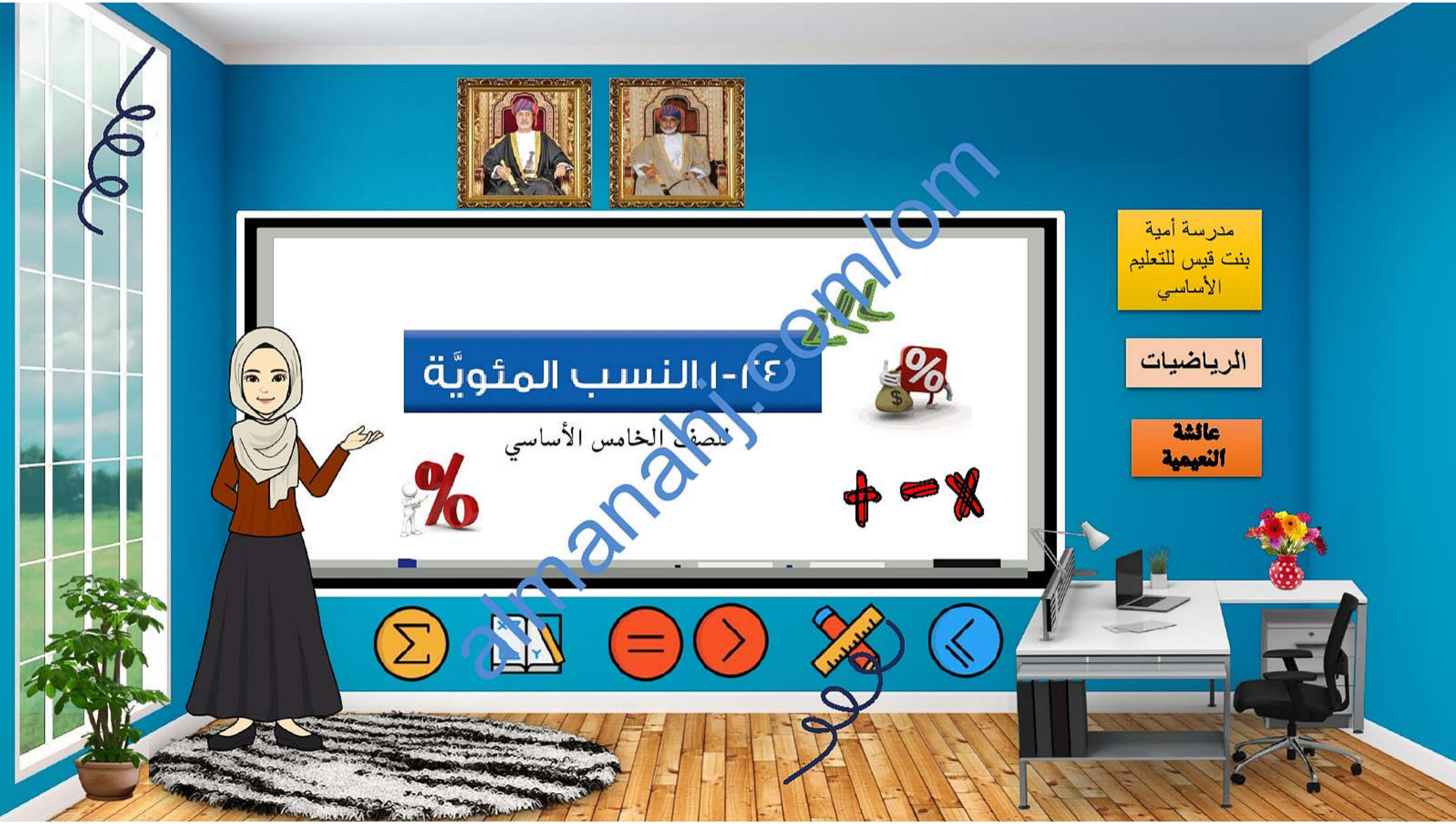

almanahj.com/om

التعلم القبلي

almanahj.com/om

مثل الكسور بالرسم

$\frac{٣}{١٠}$

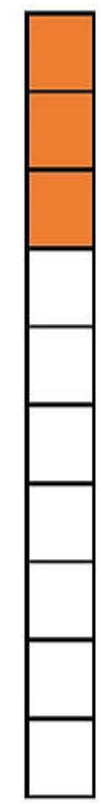

$\frac{٩}{١٠}$

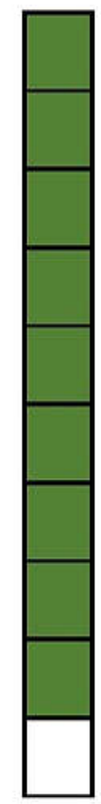

$\frac{٢٥}{١٠٠}$

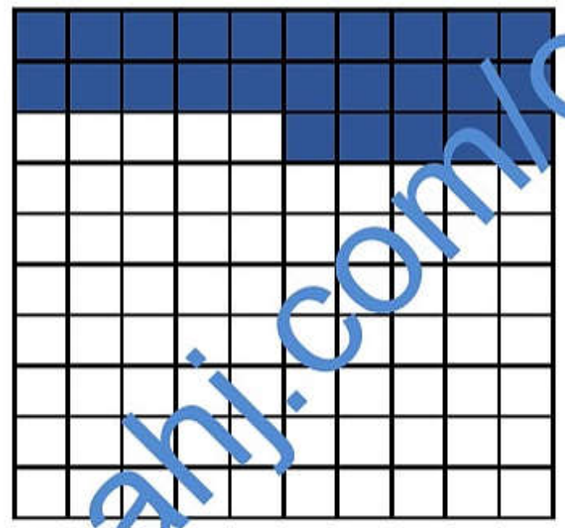

$\frac{٥٠}{١٠٠}$

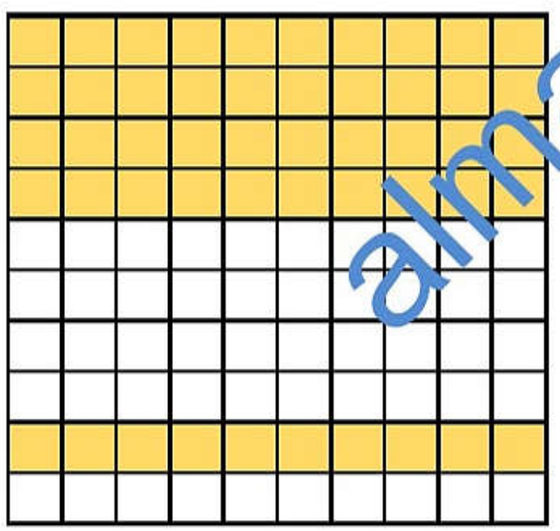

$\frac{٦٠}{١٠٠}$

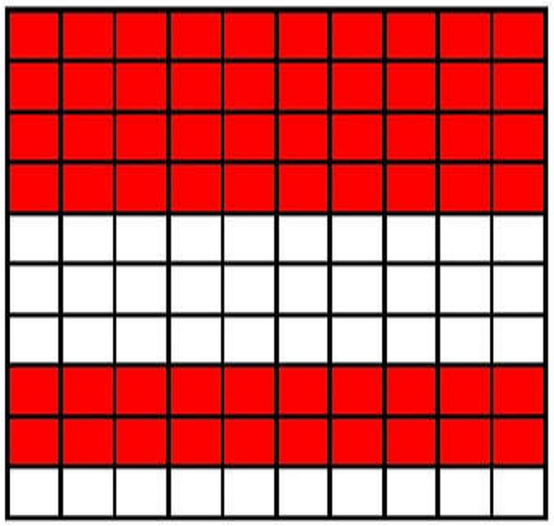

almanahj.com/om

التمهيد

almanahj.com/om

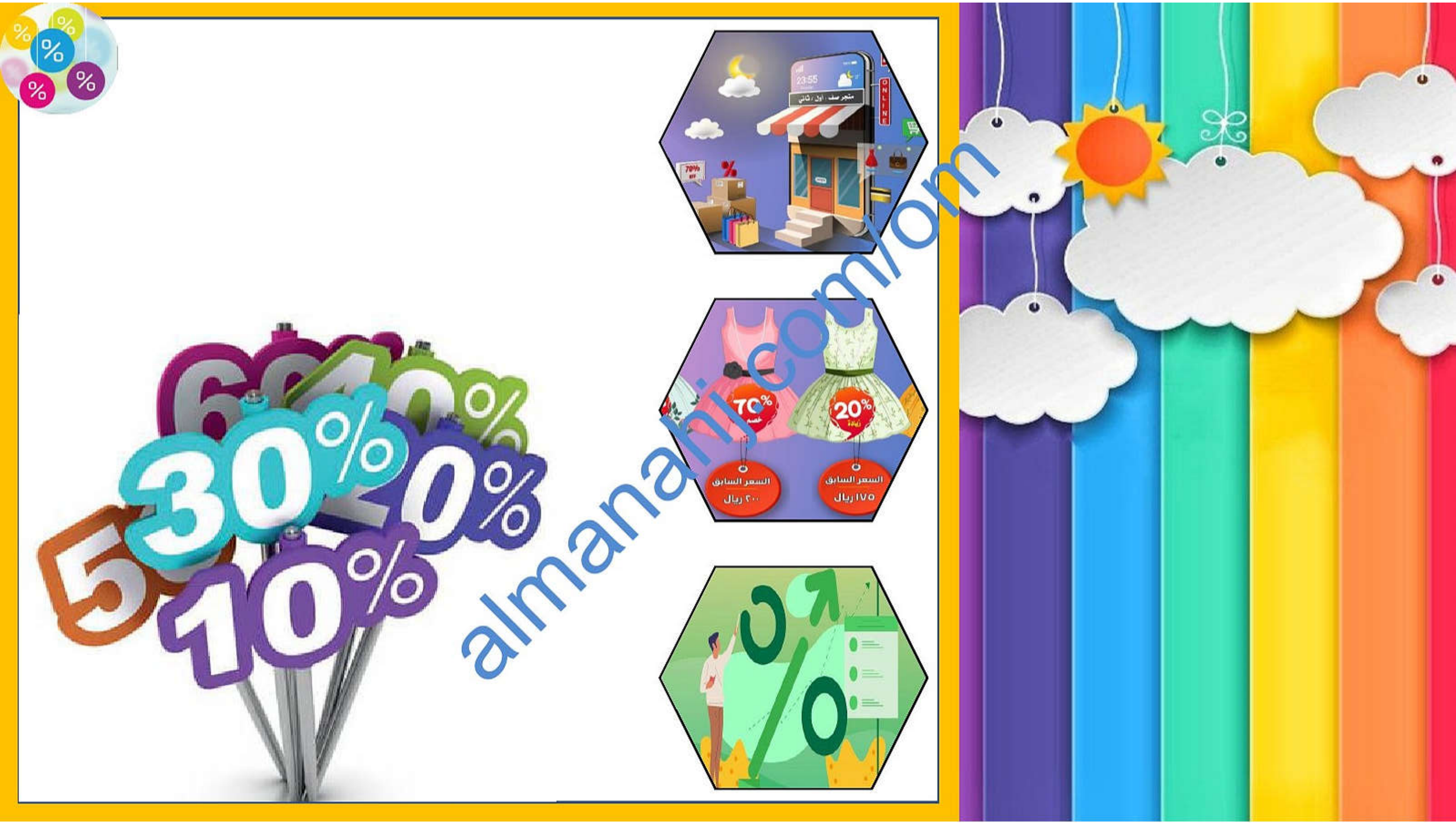

almanahj.com/om

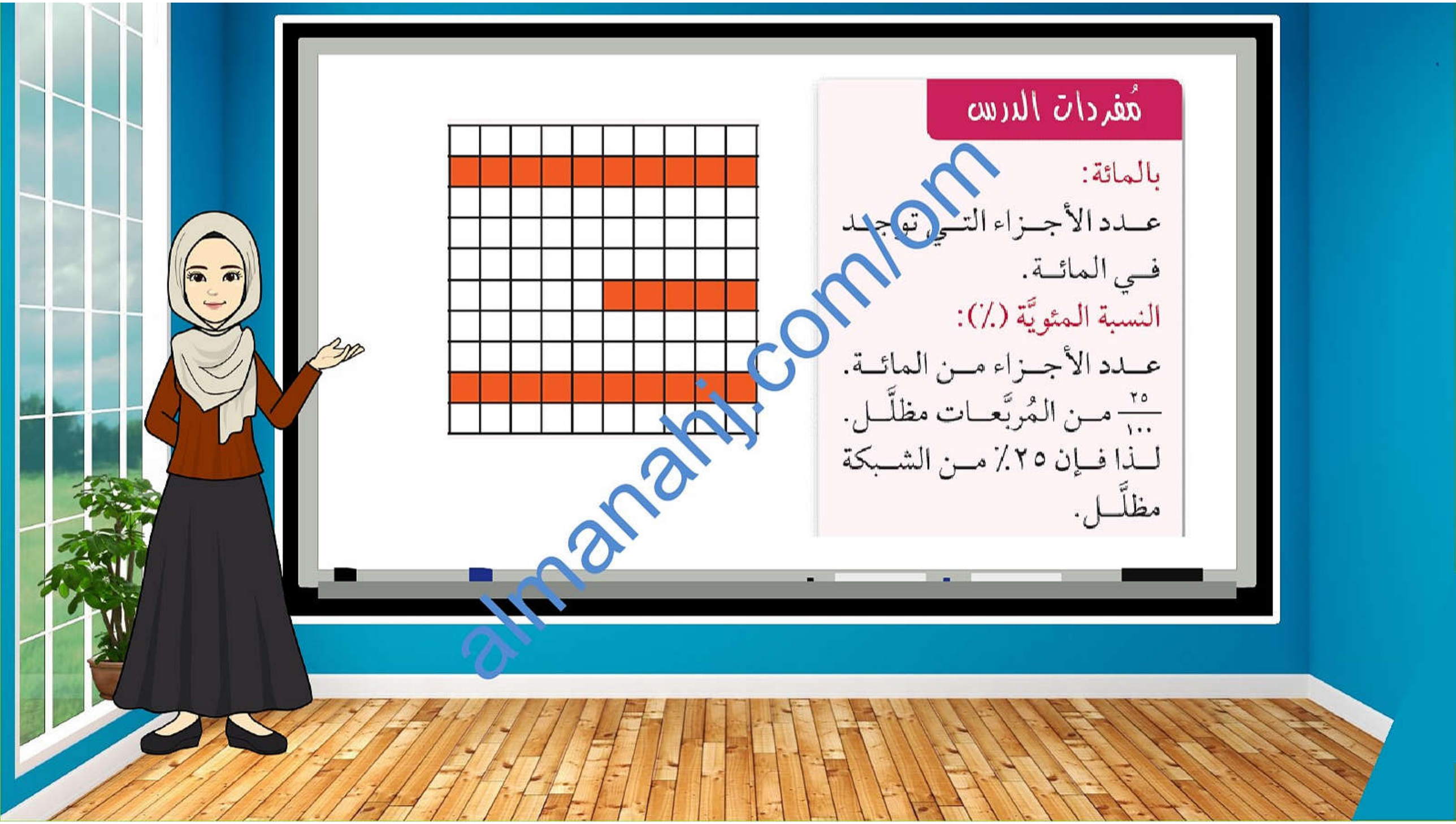

مُفردات الدرس

بالمائة:
عدد الأجزاء التي توجد في المائة.

النسبة المئويَّة (٪):
عدد الأجزاء من المائة.

$\frac{٢٥}{١٠٠}$ من المُربَّعات مظلَّل.
لذا فإن ٢٥٪ من الشبكة مظلَّل.

almanahj.com/om

التعبير عن النسب المئوية

almanahj.com/om

١) ما النسبة المئويَّة المظلَّلة من كلِّ مخطَّط؟

(أ)

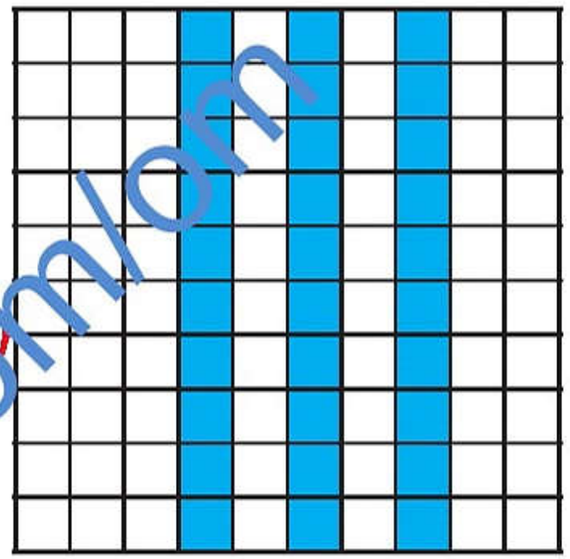

$\frac{٣٠}{١٠٠}$

= ٣٠٪

(ب)

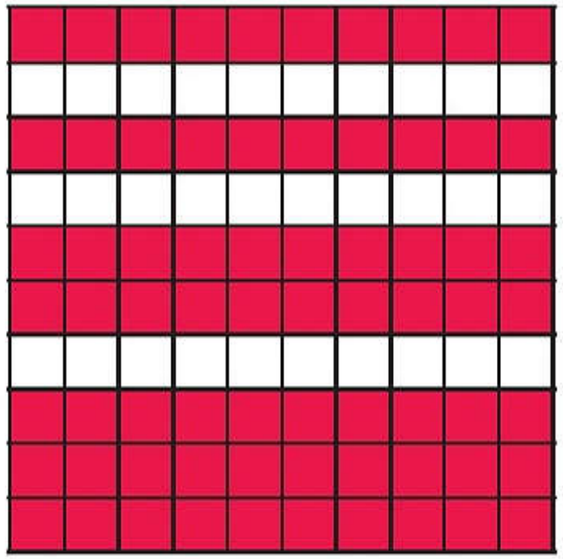

$\frac{٧٠}{١٠٠}$

= ٧٠٪

(ج)

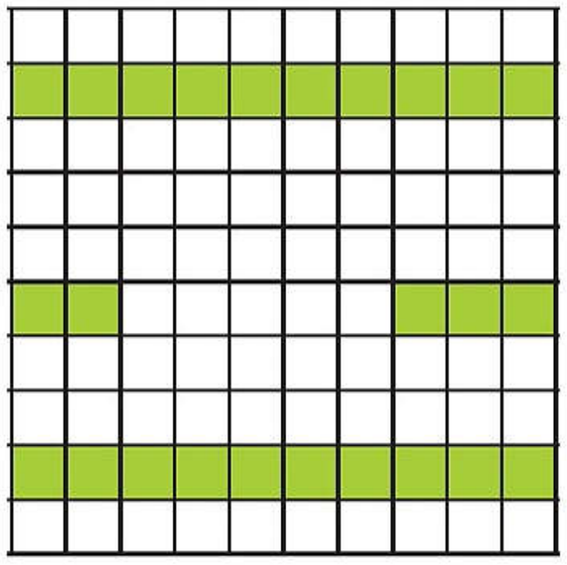

$\frac{٥٢}{١٠٠}$

= ٥٢٪

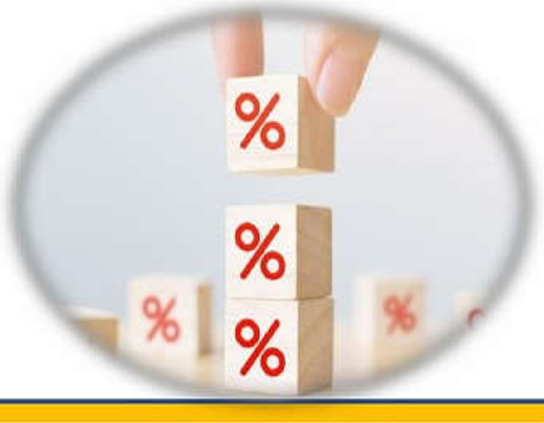

almanahj.com/om

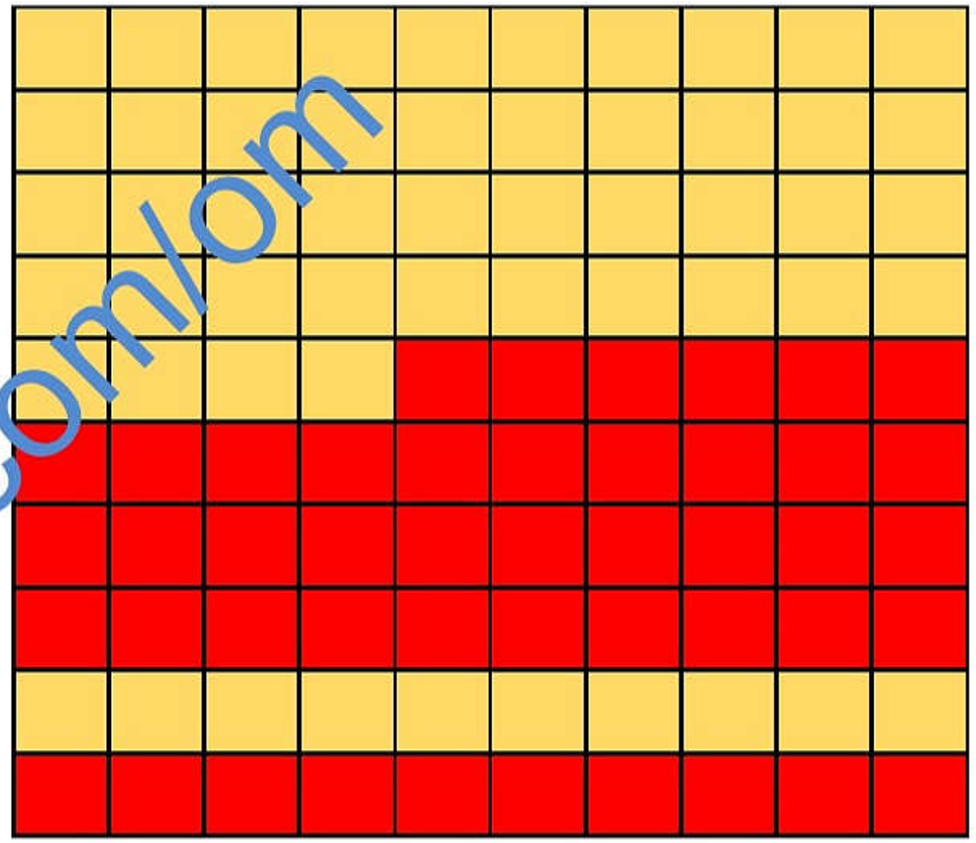

أكتب النسبة المئوية
للون البني : ☐

٥٤٪

أكتب النسبة المئوية
للون الأحمر ■

٤٦٪

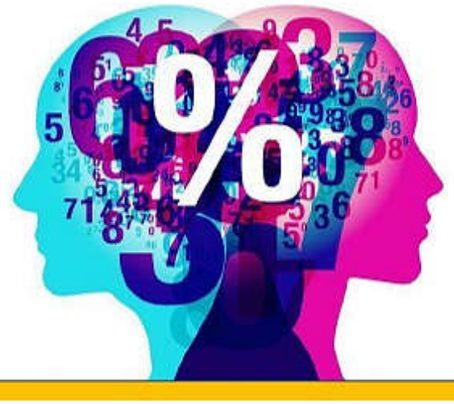

ماذا تلاحظي ؟؟ ٥٤٪ + ٤٦٪ = ١٠٠٪

" النسبة الكاملة "

almanahj.com/om

٣) اكتب هذه الكسور في صيغة نسبٍ مئويَّة:

(أ) $\frac{١٣}{١٠٠}$ ٪١٣

(ب) $\frac{٢٣}{١٠٠}$ ٪٢٣

(ج) $\frac{٧٨}{١٠٠}$ ٪٧٨

(د) $\frac{١ \times ١٠}{١٠ \times ١٠}$ $\frac{١٠}{١٠٠}$ = ٪١٠

(هـ) $\frac{٧ \times ١٠}{١٠ \times ١٠}$ $\frac{٧٠}{١٠٠}$ = ٪٧٠

almanahj.com/om

٢) ارسُم مخطَّطات لعرض النسب المئويَّة الآتية:

(أ) ٥٠٪

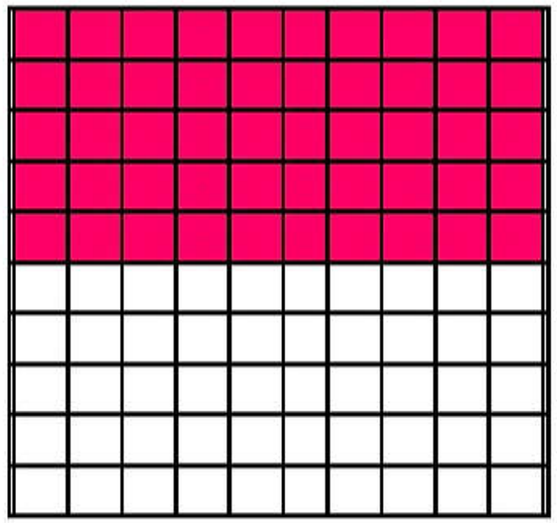

(ب) ٧٥٪

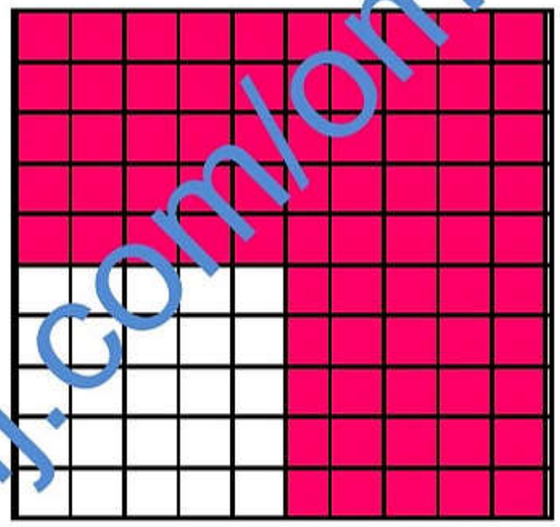

(ج) ١٠٪

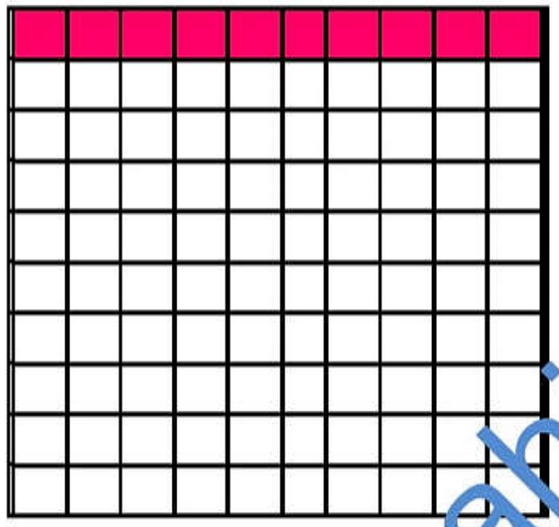

(د) ١٪

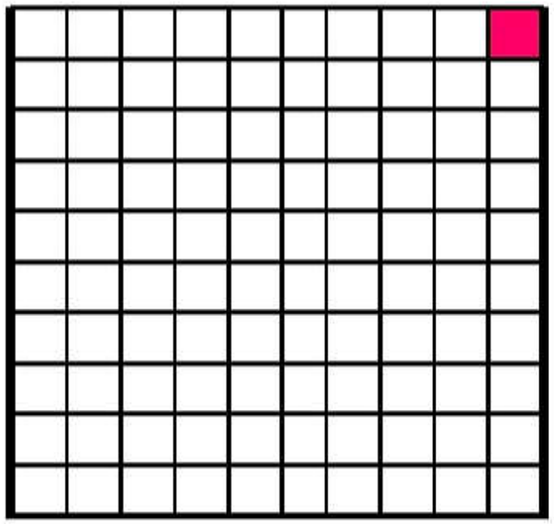

almanahj.com/om

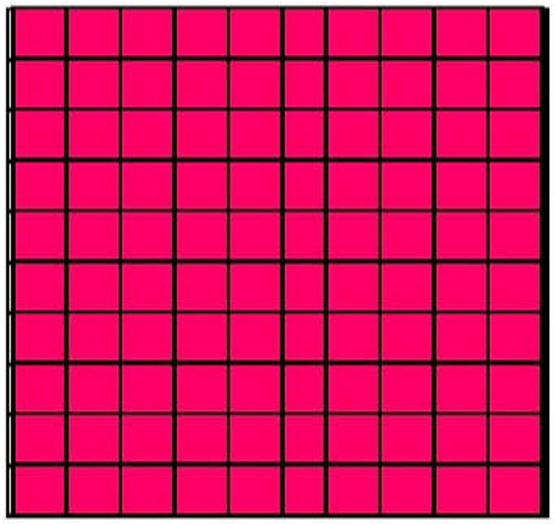

٪١٠٠

كامل الشكل

١

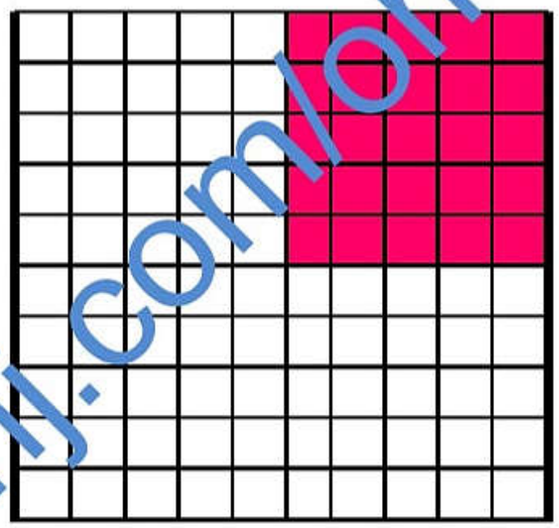

٪٢٥

ربع الشكل

$\frac{١}{٤}$

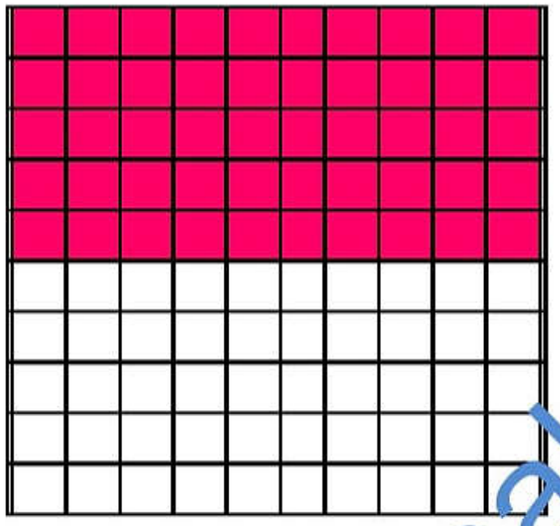

(أ) ٪٥٠

نصف الشكل

$\frac{١}{٢}$

(ب) ٪٧٥

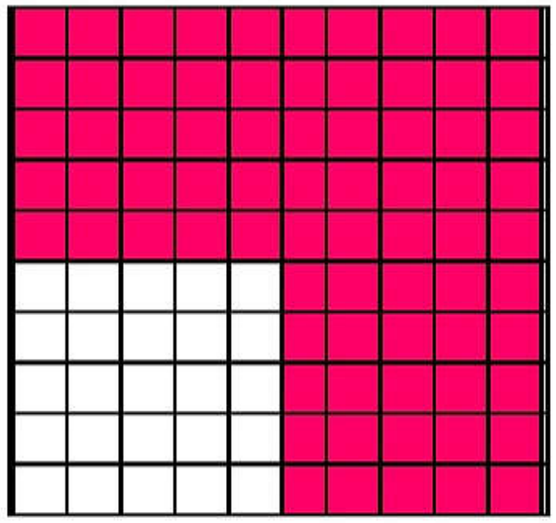

ثلاثة أرباع الشكل

$\frac{٣}{٤}$

almanahj.com/om

لنستكشف

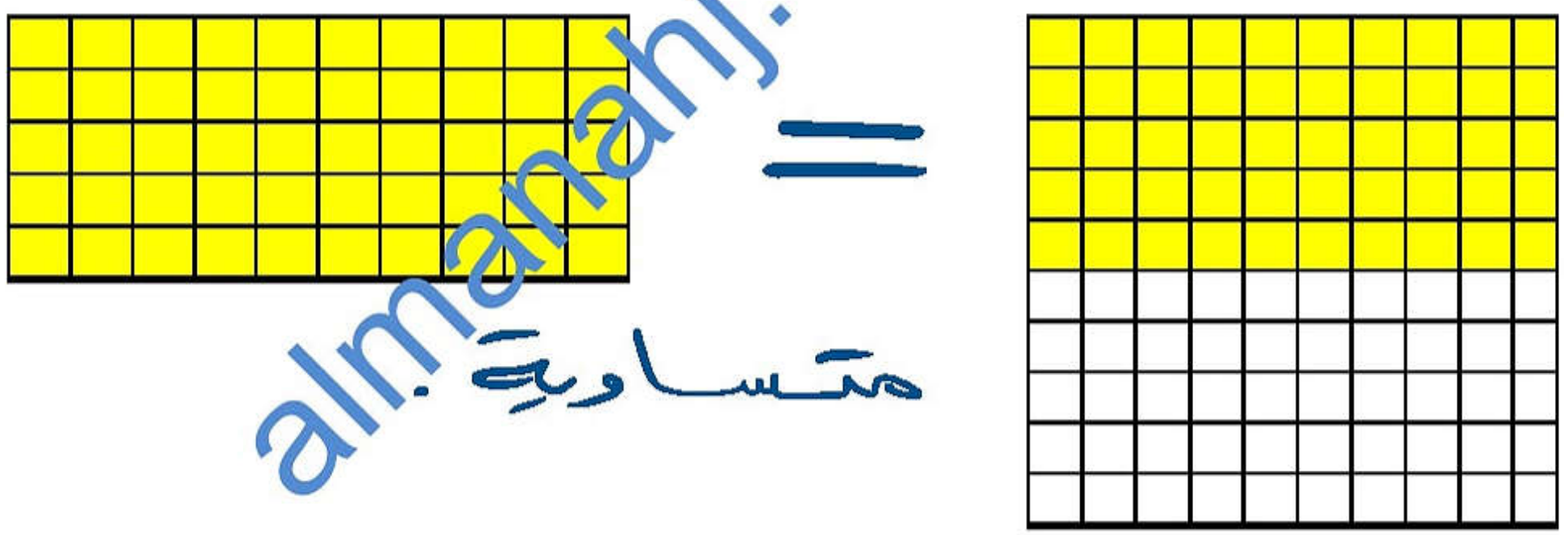

أيُّ هذه القيم أكبر؟

٥٠٪ من ١٠٠

١٠٠٪ من ٥٠

متساوية

almanahj.com/om

لعبة إيجاد النسب المئوية لقيمة ما

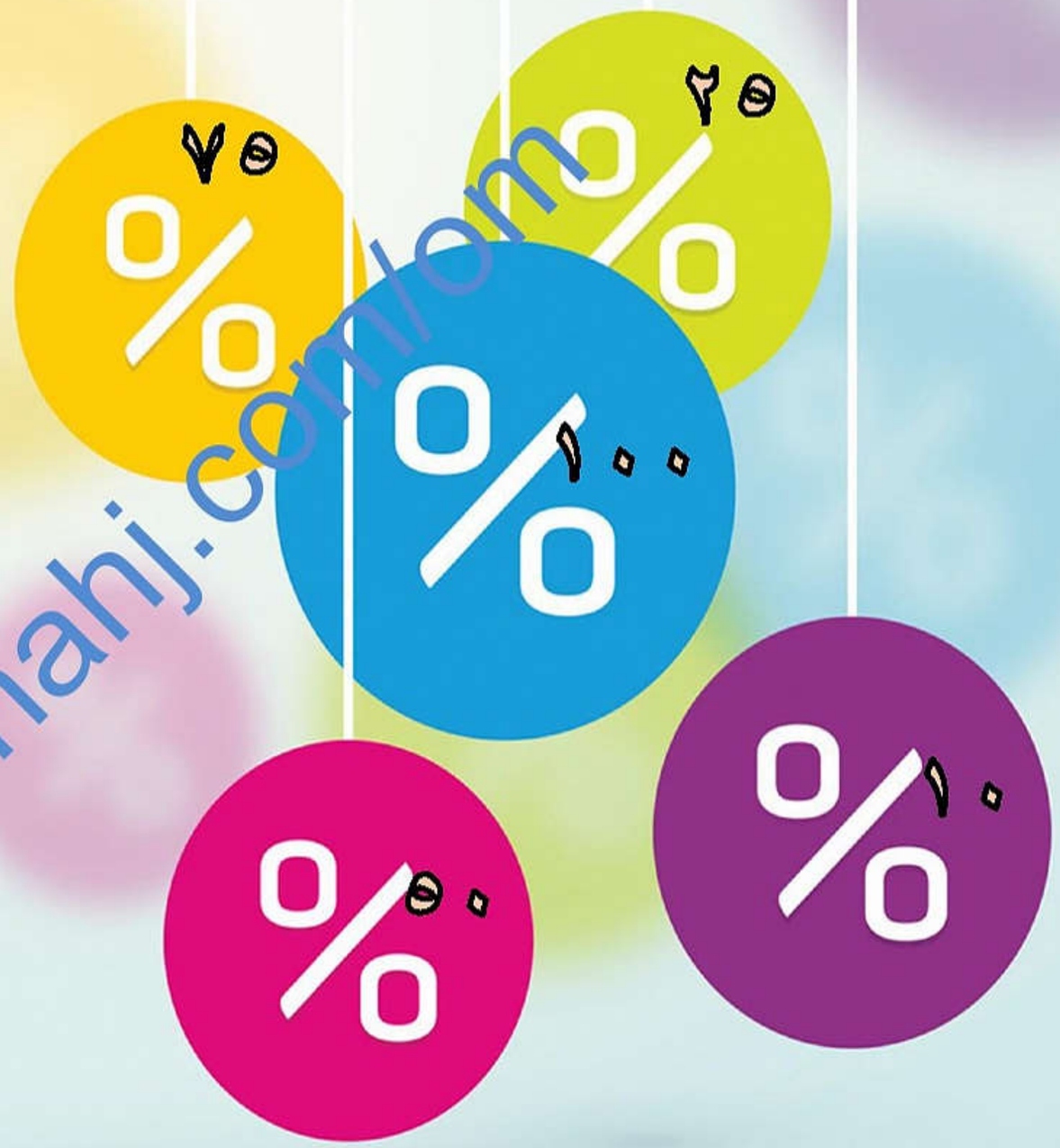

almanahj.com/om

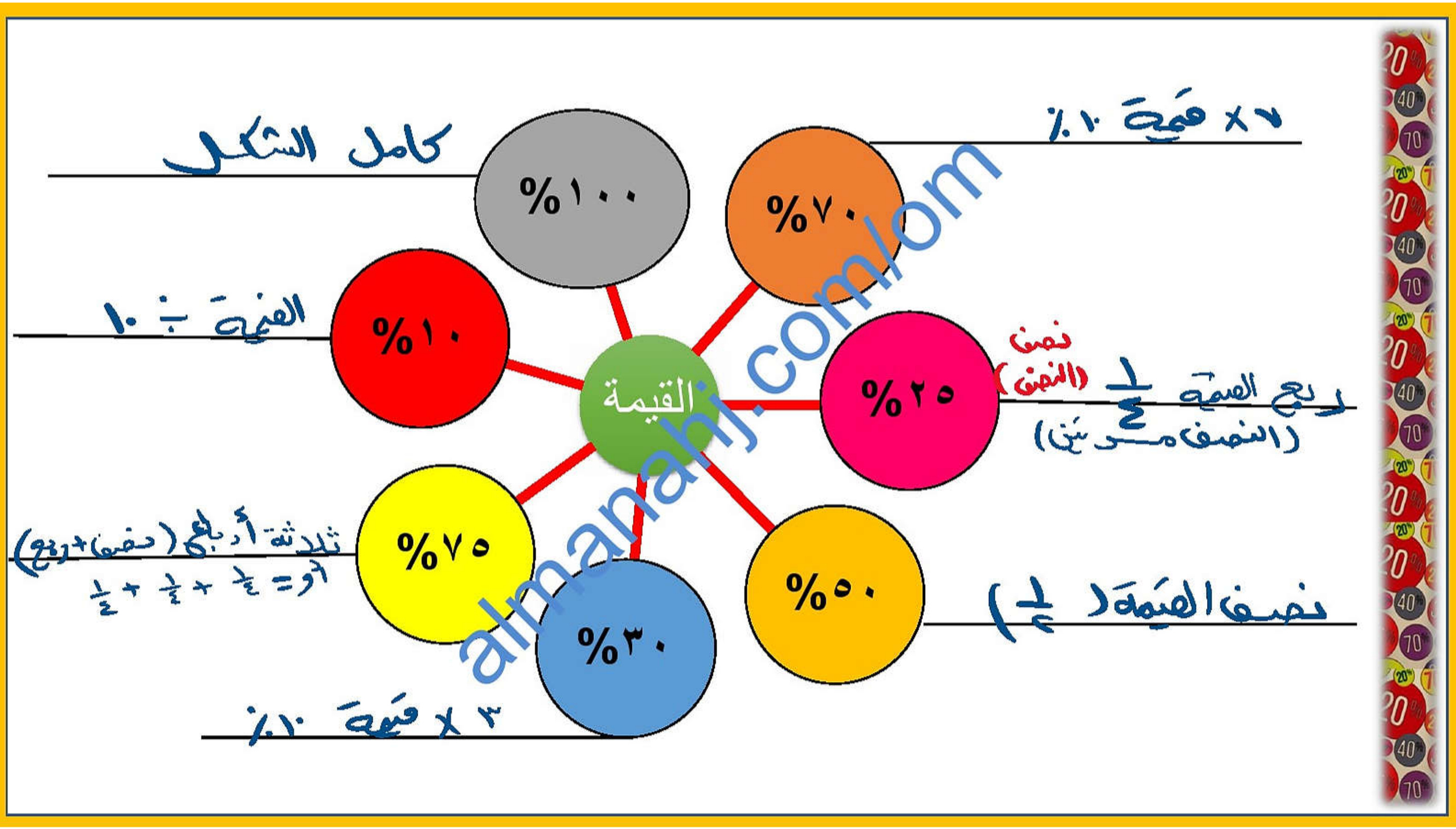

almanahj.com/om

٩) انسخ وأكمل مخطَّطات النِسَب المئويَّة الآتية:

(أ)

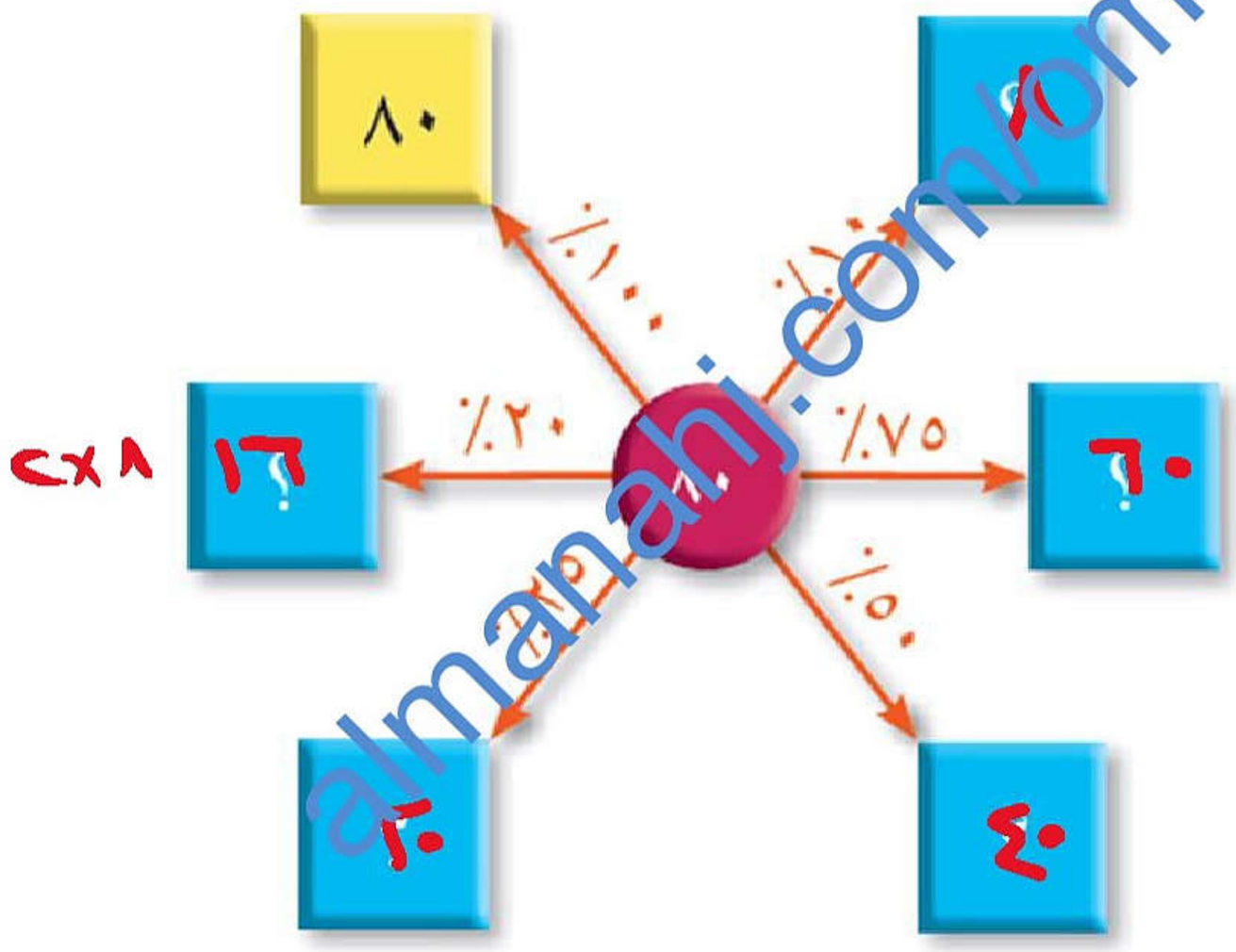

almanahj.com/om

(ب)

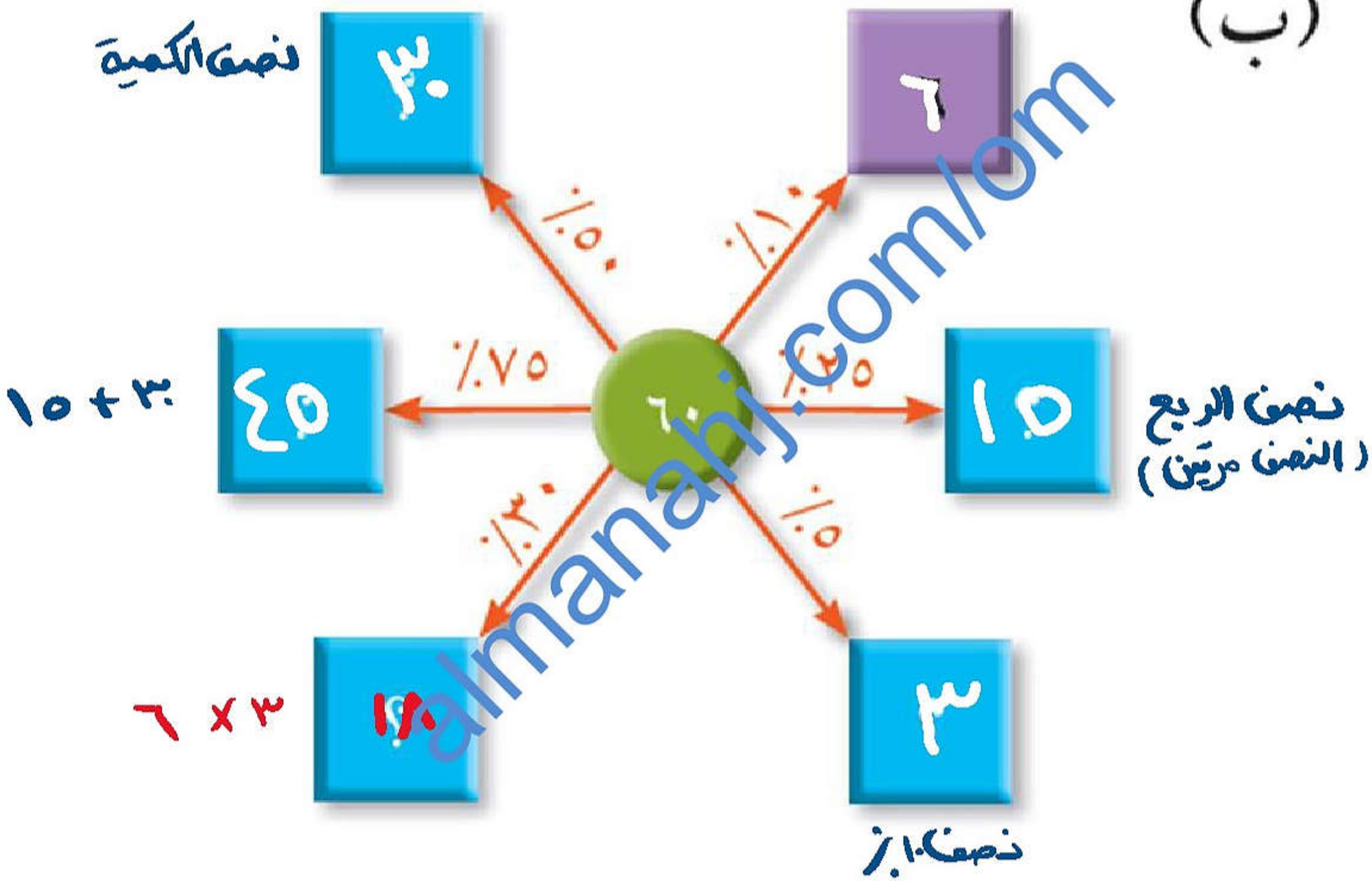

almanahj.com/om

الحصة المتزامنة القادمة

تمارين فردية على
الجزء السابق

يمكنك التدرب على تمارين
كتاب النشاط صفحة ٤١+٤٢

حل تمارين كتاب
الطالب ص ٤٣

almanahj.com/om